Compito Sistemi Informativi LA. Tempo concesso : 90 minuti **27 Marzo 07**

Nome: _____ Cognome: _____ Matricola: _____

Esercizio 1

Si considerino le seguenti specifiche relative alla realizzazione del sistema informativo di un piccolo negozio di abbigliamento e si definisca il relativo ***schema E/R*** *(nella metodologia proposta a lezione). Si evidenzino eventuali* ***vincoli inespressi*** *e* ***attributi derivati****.*

Si vuole modellare il sistema informativo di un piccolo negozio di abbigliamento. Il sistema deve gestire la contabilità e il magazzino. I prodotti commercializzati consistono in capi di abbigliamento uomo e donna e accessori. Tutti i prodotti sono caratterizzati da un codice, che li identifica, una descrizione, un tipo ("uomo/donna/unisex"), una categoria (es. "maglione", "gonna" per i capi di abbigliamento, "cintura" per gli accessori), una collezione (es. "autunno-inverno 2006"), un prezzo di acquisto e uno di vendita. Lo stesso capo di abbigliamento o accessorio può essere presente a magazzino in taglie e colori diversi. Devono essere poi modellate le transazioni di vendita, registrando data, ora e totale del venduto. Una transazione di vendita deve portare poi allo scarico da magazzino della merce venduta (nelle corrispettive taglie e colori). Le transazioni di acquisto non devono essere esplicitamente registrate, ma determinano l'aggiornamento del magazzino.

Svolgimento

Compito Sistemi Informativi LA. Tempo concesso : 90 minuti **11 Gennaio 2007** **Matricola: _____**

Compito Sistemi Informativi LA. Tempo concesso : 90 minuti **11 Gennaio 2007** **Matricola: _____**

Esercizio 2

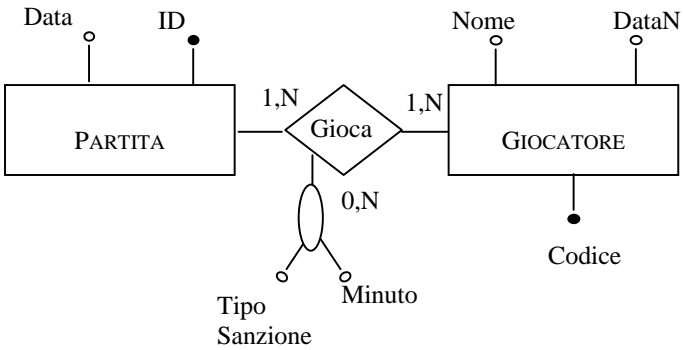

Si consideri lo schema concettuale sotto riportato che descrive la gestione dei corrieri da parte di un insieme di aziende di una associazione.

Effettuare la fase di ***progettazione logica*** *sullo schema E-R visualizzando anche lo schema E-R ristrutturato.*

Svolgimento

Compito Sistemi Informativi LA. Tempo concesso : 90 minuti **11 Gennaio 2007** **Matricola: _____**

Compito Sistemi Informativi LA. Tempo concesso : 90 minuti **11 Gennaio 2007** **Matricola: _____**

Esercizio 3

Dato il seguente schema relazionale:

CLIENTE (tesserino, nome, indirizzo, città, telefono, dataIscrizione)
SERVIZIO(codServizio, nome, descrizione, massimoNumIscritti, dataInizio, dataFine)
ISCRIZIONE (tesserino: Cliente, codServizio: SERVIZIO)

1. Scrivere l'espressione di ***algebra relazionale*** che seleziona i Clienti (nome, indirizzo, città) che non sono iscritti a nessun Servizio.
2. Scrivere la ***query SQL*** che seleziona i servizi "pieni" (ovvero con numero di iscritti pari al massimo consentito).
3. Scrivere la ***query SQL*** che mostra l'elenco degli iscritti per il servizio con codice "S01"
4. Scrivere la ***query SQL*** che mostra l'elenco degli iscritti per il prossimo servizio da attivare (ovvero quello non ancora attivo e con la data Inizio minima)

Svolgimento

Compito Sistemi Informativi LA. Tempo concesso : 90 minuti **11 Gennaio 2007** **Matricola: _____**

Compito Sistemi Informativi LA. Tempo concesso : 90 minuti **11 Gennaio 2007** **Matricola: _____**

Esercizio 4

Dato lo schema di relazione di una ludoteca:

VIDEOTECA(NomeSala, Categoria, CodCopia, Scaffale, Titolo, Regista, Attore1*, Attore2*, DataPrestito*, Tesserino, NomeCliente, DatiAnagraficiCliente)

Sapendo che:

1. La videoteca è composta da diverse sale, ognuna dedicata a una sola categoria di film
2. Tutti i film della stessa categoria si trovano nella stessa sala
3. Ogni sala contiene diverse copie di film suddivise in scaffali (ciascuna copia ha una posizione univoca)
4. Ogni film è caratterizzato da un titolo, un regista e (opzionale) due attori principali
5. Se una copia è in prestito i campi DataPrestito e Tesserino contengono i dati del prestito
6. Non viene mantenuto lo storico dei prestiti
7. Ciascun cliente è identificato da un tesserino

*Evidenziare la **chiave** della relazione, elencare tutte le **dipendenze funzionali** non banali presenti nello schema, **verificare** se lo schema è in 1NF, 2NF o 3NF ed eventualmente **decomporre lo schema in 3NF**.*

Svolgimento

Compito Sistemi Informativi LA. Tempo concesso : 90 minuti **11 Gennaio 2007** **Matricola: _____**